Monografia liczby 8. Klasa 1

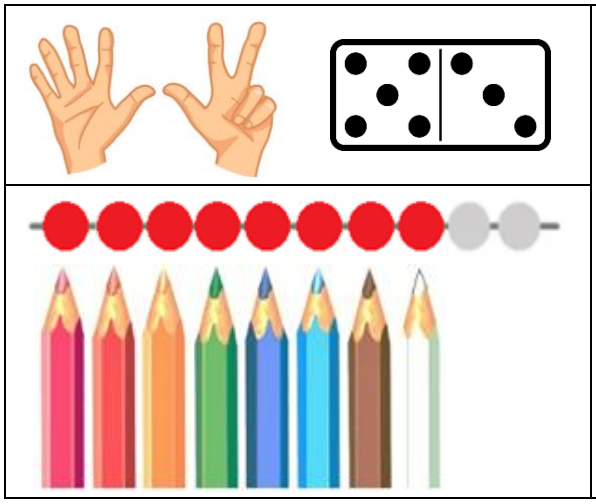

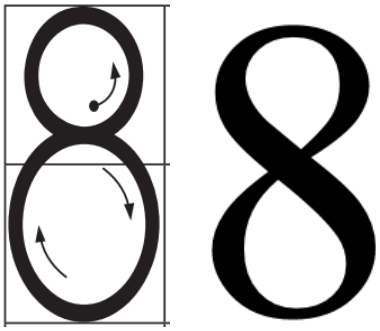

osiem

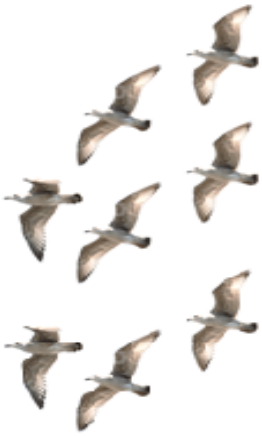

Ponumeruj zegary. Na których zegarach brakuje cyfry 8? Pokoloruj ósmy zegar.

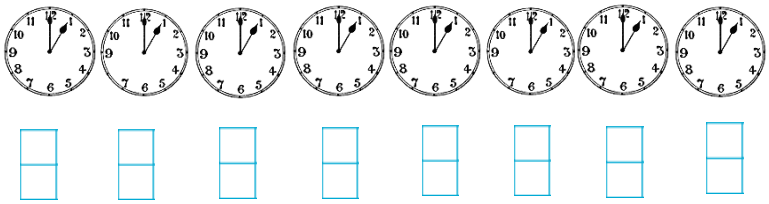

Dorysuj kropki, aby było ich tyle, ile wskazuje liczba.

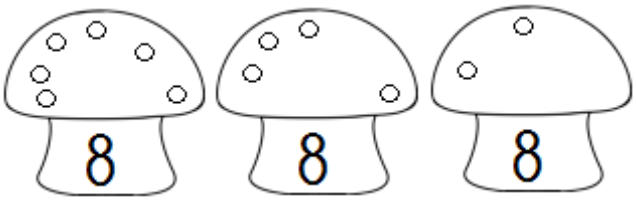

Ile tu jest balonów?

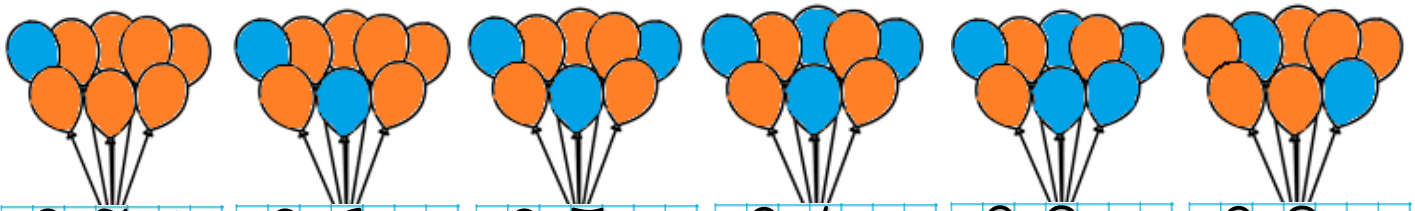

8=7+1 8=6+ 8=5+ 8=4+ 8=3+ 8=2+

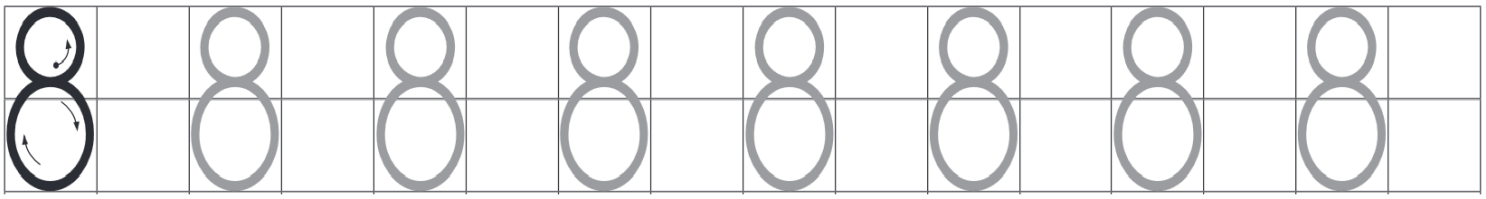

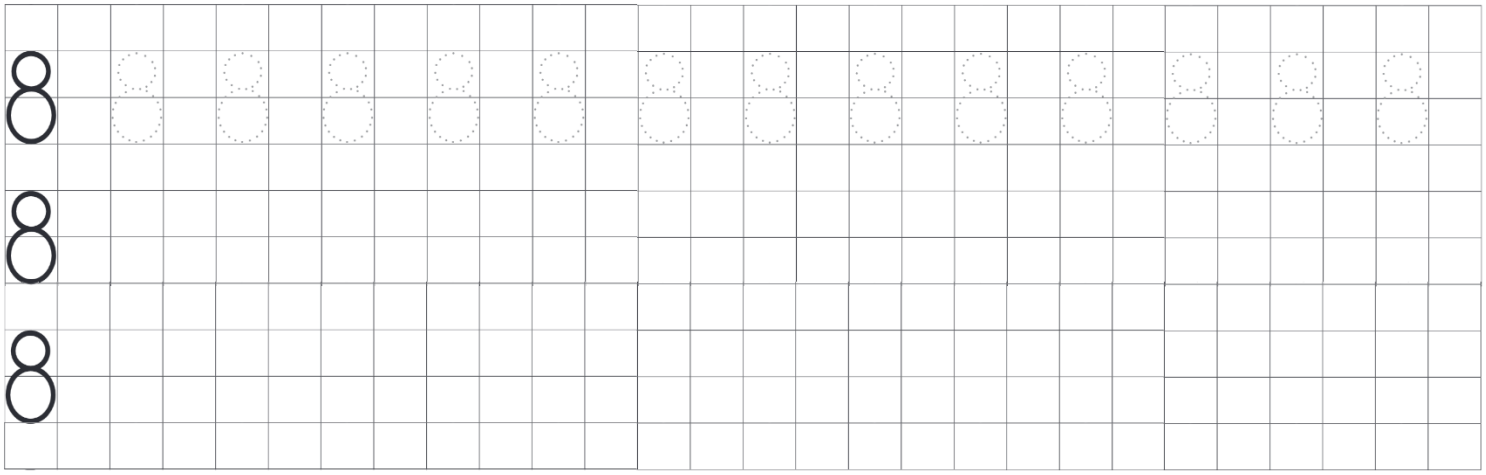

Oceń swoją pracę! Pokoloruj gwiazdkę w odpowiednich miejscach w tabelce.

	Umiem!	**Muszę jeszcze popracować!**
Rozpoznaję i wskazuję cyfrę osiem	☆	☆
Potrafię zapisywać cyfrę osiem w kratce	☆	☆
Zapisuję liczby po kolei	☆	☆
Uzupełniam brakującą liczbę kropek na kapeluszu grzyba	☆	☆
Uzupełniam działania na podstawie rysunku.	☆	☆